Próbny Egzamin Maturalny z Matematyki

Zestaw przygotowany przez serwis

zadania.info

poziom rozszerzony

18 marca 2023

Czas pracy: 180 minut

Materiały pobrane z serwisu zadania.info

Zadanie 1 (2 pkt)

Oblicz granicę $\lim\limits_{x\to -3} \frac{-0{,}5x^2+x+7{,}5}{x^3+4x^2+4x+3}$

Materiały pobrane z serwisu zadania.info

ZADANIE 2 (3 PKT)

Oblicz, ile jest wszystkich liczb naturalnych sześciocyfrowych, w których zapisie występują dokładnie trzy cyfry nieparzyste.

Materiały pobrane z serwisu zadania.info

Informacja do zadań 3.1 i 3.2

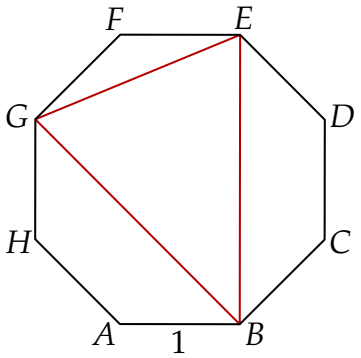

Dany jest ośmiokąt foremny $ABCDEFGH$ o boku długości 1.

ZADANIE 3.1 (4 PKT)

Udowodnij, że pole trójkąta BEG jest równe $\frac{1}{2\sqrt{34-24\sqrt{2}}}$.

Materiały pobrane z serwisu zadania.info

Materiały pobrane z serwisu zadania.info

ZADANIE 3.2 (3 PKT)

Niech T będzie środkiem odcinka BG. Oblicz długość odcinka ET.

Materiały pobrane z serwisu zadania.info

ZADANIE 4 (5 PKT)

Dany jest nieskończony ciąg geometryczny (a_n), określony dla każdej liczby naturalnej $n \geqslant 1$. Czwarty wyraz tego ciągu jest o $\frac{7}{4}$ większy od drugiego wyrazu i jest mniejszy niż trzeci wyraz. Suma wszystkich wyrazów tego ciągu o numerach parzystych jest równa $\left(-\frac{64}{7}\right)$. Wyznacz wszystkie wartości n, dla których spełniona jest nierówność

$$\left|\frac{1}{S-S_n}\right| > 7,$$

gdzie S_n oznacza sumę n początkowych wyrazów ciągu (a_n), a S jest sumą wszystkich wszystkich wyrazów ciągu (a_n).

Materiały pobrane z serwisu zadania.info

Materiały pobrane z serwisu zadania.info

ZADANIE 5 (3 PKT)

Wykaż, że dla każdej liczby rzeczywistej x mniejszej od -1 i dla każdej liczby rzeczywistej y prawdziwa jest nierówność $5x^2 - 12xy + 18y^2 - 6x - 9 > 0$.

Materiały pobrane z serwisu zadania.info

ZADANIE 6 (6 PKT)

Prosta k o równaniu $x + y + 8 = 0$ przecina parabolę o równaniu $y = -\frac{1}{4}x^2 - \frac{5}{2}x - \frac{5}{4}$ w punktach A oraz B. Pierwsza współrzędna punktu A jest liczbą ujemną; pierwsza współrzędna punktu B jest liczbą dodatnią. Prosta l jest równoległa do prostej k i styczna do danej paraboli w punkcie C. Oblicz odległość punktu C od prostej k oraz pole trójkąta ABC.

Materiały pobrane z serwisu zadania.info

Materiały pobrane z serwisu zadania.info

Zadanie 7 (4 pkt)

Rozwiąż równanie

$$2\cos x + \cos(3x) = 0$$

w zbiorze $[-\pi, \pi]$.

Materiały pobrane z serwisu zadania.info

ZADANIE 8 (4 PKT)

W trójkącie ABC poprowadzono dwusieczne kątów przecinające boki AB i AC tego trójkąta w punktach – odpowiednio – L i K. Punkt P jest punktem przecięcia tych dwusiecznych. Długości boków trójkąta ABC spełniają warunki: $|AB| + |AC| = 1$ oraz

$$|BC|^2 + 3|AC| = 3|AC|^2 + 1.$$

Udowodnij, że punkt A leży na okręgu opisanym na trójkącie KLP.

Materiały pobrane z serwisu zadania.info

Materiały pobrane z serwisu zadania.info

ZADANIE 9 (5 PKT)

Wyznacz wszystkie wartości parametru m, dla których równanie

$$mx^2 - (m+1)x + 1 = 0$$

ma dwa różne rozwiązania rzeczywiste x_1 oraz x_2, spełniające warunek:

$$\frac{1}{x_1} + \frac{1}{x_2} + 2 \geqslant \frac{1}{x_1^2} + \frac{1}{x_2^2}$$

Materiały pobrane z serwisu zadania.info

Materiały pobrane z serwisu zadania.info

ZADANIE 10 (7 PKT)

Podstawą ostrosłupa jest trójkąt prostokątny, w którym tangens jednego z kątów ostrych jest równy $m > 0$. Wszystkie krawędzie boczne ostrosłupa mają długość $b > 0$. Jakie powinno być pole podstawy ostrosłupa, aby jego objętość była największa? Oblicz tę największą objętość.

Materiały pobrane z serwisu zadania.info

Materiały pobrane z serwisu zadania.info

ZADANIE 11 (4 PKT)

Wśród kilkuset studentów, którzy przystąpili do egzaminu z matematyki dokładnie jedna trzecia nie znała odpowiedzi na pierwsze pytanie. Egzaminator 10 razy wybrał z tej grupy studentów osobę i sprawdził czy zna odpowiedź na pierwsze pytanie (jedna osoba mogła zostać wybrana kilkukrotnie). Oblicz prawdopodobieństwo zdarzenia, że wśród tych wybranych 10 osób więcej niż połowa zna odpowiedź na pierwsze pytanie.

Materiały pobrane z serwisu zadania.info