Egzamin maturalny
maj 2009

MATEMATYKA

POZIOM PODSTAWOWY

KLUCZ PUNKTOWANIA ODPOWIEDZI

Materiały pobrane z serwisu www.zadania.info

Materiały pobrane z serwisu www.zadania.info

Zadanie 1.

a)

Korzystanie z informacji	Wyznaczanie wartości funkcji dla danych argumentów i jej miejsca zerowego.	0–2

Zdający otrzymuje 2 punkty, jeśli bezbłędnie uzupełni tabelę.
Zdający otrzymuje 1 punkt, jeśli poprawnie zapisze tylko wartości funkcji dla argumentów (-3) oraz 3 albo wyznaczy tylko miejsce zerowe funkcji.

Poprawna odpowiedź:

x	-3	3	$1{,}5$
$f(x)$	-9	1	0

b)

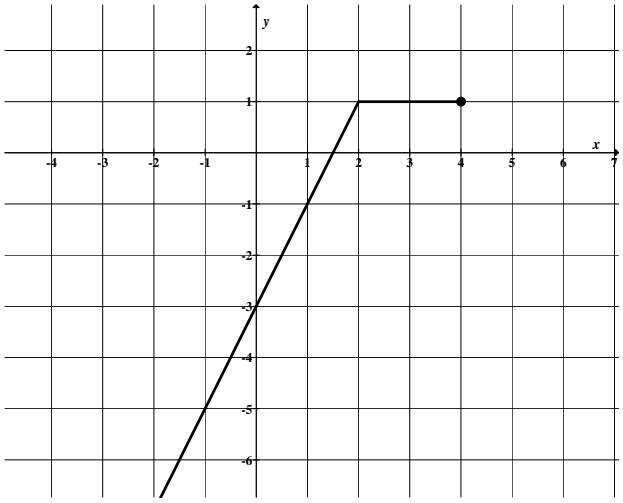

Korzystanie z informacji	Rysowanie wykresu funkcji.	0–1

Zdający otrzymuje 1 punkt, jeśli bezbłędnie narysuje wykres funkcji f.

Poprawna odpowiedź:

c)

Korzystanie z informacji	Odczytywanie własności funkcji liniowej.	0–1

Zdający otrzymuje 1 punkt, jeśli rozwiąże nierówność $f(x) \geq -6$.

Poprawna odpowiedź: $x \geq -\frac{3}{2}$.

Wiadomości i rozumienie	Wyznaczanie liczb całkowitych należących do danego przedziału liczbowego.	0–1

Zdający otrzymuje 1 punkt, jeśli wypisze wszystkie całkowite argumenty funkcji f spełniające nierówność $f(x) \geq -6$.

Poprawna odpowiedź: $-1, 0, 1, 2, 3, 4$.

Materiały pobrane z serwisu www.zadania.info

Zadanie 2.

Tworzenie informacji	Podawanie opisu matematycznego sytuacji przedstawionej w zadaniu w postaci układu równań.	0–2

Zdający otrzymuje 2 punkty, jeśli zapisze układ równań opisujący warunki zadania, np. $\begin{cases} m+n=140 \\ m+15n=980 \end{cases}$.

Zdający otrzymuje 1 punkt, jeśli zapisze jedno z równań, które opisuje warunki zadania, np. $7(m+n)=980$ albo $m+15n=980$ albo $6m=8n$.

Korzystanie z informacji	Rozwiązywanie układu równań liniowych.	0–1

Zdający otrzymuje 1 punkt, jeśli rozwiąże układ równań i poda liczby detali do wykonania przez każdego z rzemieślników.
Poprawna odpowiedź: $m=80$ i $n=60$.

Zadanie 3.

a)

Korzystanie z informacji	Rozwiązywanie nierówności kwadratowej zapisanej na podstawie tekstu zadania.	0–2

Zdający otrzymuje 2 punkty, jeśli przekształci nierówność $f(x)+5<3x$ do postaci nierówności kwadratowej, np. $-2x^2-3x+5<0$ i rozwiąże ją.
Poprawna odpowiedź: $x\in\left(-\infty,-\frac{5}{2}\right)\cup(1,\infty)$.

Zdający otrzymuje 1 punkt, jeśli przekształci nierówność $f(x)+5<3x$ do postaci nierówności kwadratowej i na tym poprzestanie lub popełni błędy w rozwiązaniu tej nierówności.

b)

Korzystanie z informacji	Podawanie zbioru wartości funkcji.	0–1

Zdający otrzymuje 1 punkt, jeśli poda zbiór wartości funkcji g.
Poprawna odpowiedź: $(-\infty,8\rangle$.

c)

Korzystanie z informacji	Przekształcanie wzoru funkcji do innej postaci.	0–2

Zdający otrzymuje 2 punkty, jeśli obliczy współczynniki b i c.
Poprawna odpowiedź: $b=12$, $c=-10$.
Zdający otrzymuje 1 punkt, jeśli poprawnie obliczy tylko jeden ze współczynników albo zapisze poprawnie warunki pozwalające na obliczenie współczynników b i c, ale popełni błąd przy obliczaniu tych współczynników.

Materiały pobrane z serwisu www.zadania.info

Zadanie 4.

Korzystanie z informacji	Stosowanie praw działań na potęgach o wykładniku naturalnym.	0–2

Zdający otrzymuje 2 punkty, jeśli poprawnie zastosuje prawa działań na potęgach i zapisze równanie w postaci umożliwiającej obliczenie niewiadomej, np. $7x = 3^{54}\left(3^2 - 3 + 1\right)$.

Zdający otrzymuje 1 punkt, jeśli zapisze liczby $243^{11}, 81^{14}, 9^{27}$ w postaci potęg liczby 3 i na tym poprzestanie lub w dalszej części rozwiązania popełni błędy.

Wiadomości i rozumienie	Rozwiązanie równania liniowego.	0–1

Zdający otrzymuje 1 punkt, jeśli wykaże, że liczba $x = 3^{54}$ jest rozwiązaniem równania, np.

$7x = 3^{54}\left(3^2 - 3 + 1\right)$ stąd $7x = 3^{54} \cdot 7$, więc $x = 3^{54}$.

Zadanie 5.

a)

Tworzenie informacji	Zapisywanie warunków wynikających z równości wielomianów.	0–1

Zdający otrzymuje 1 punkt, jeśli zapisze wszystkie zależności wynikające z równości wielomianów $2a + 3 = a$ i $a + b + c = -4$, i $b = -1$.

Korzystanie z informacji	Rozwiązywanie układu równań liniowych.	0–2

Zdający otrzymuje 2 punkty, jeśli obliczy współczynniki a i c.

Poprawna odpowiedź: $a = -3$ i $c = 0$.
Zdający otrzymuje 1 punkt, jeśli obliczy poprawnie tylko jeden ze współczynników.

b)

Korzystanie z informacji	Rozkładanie wielomianu na czynniki.	0–2

Zdający otrzymuje 2 punkty, jeśli rozłoży wielomian na czynniki liniowe.
Poprawna odpowiedź: $W(x) = x\left(x + 4\right)\left(x - 1\right)$.
Zdający otrzymuje 1 punkt, jeśli zapisze wielomian w postaci iloczynu wielomianów, z których jeden jest stopnia drugiego $W(x) = x\left(x^2 + 3x - 4\right)$ lub $W(x) = \left(x - 1\right)\left(x^2 + 4x\right)$, lub $W(x) = \left(x + 4\right)\left(x^2 - x\right)$ i na tym poprzestanie lub dalej popełni błędy.

Materiały pobrane z serwisu www.zadania.info

Zadanie 6.

a)

Korzystanie z informacji	Zastosowanie definicji funkcji trygonometrycznych do rozwiązania problemu.	0–2

Zdający otrzymuje 2 punkty, jeśli skorzysta z definicji trygonometrycznych kąta α w trójkącie prostokątnym i przekształci wyrażenie $\sin\alpha - \mathrm{tg}\alpha$ do postaci $\frac{a(b-c)}{bc}$, gdzie a i b są odpowiednimi długościami przyprostokątnych trójkąta prostokątnego, zaś c jest długością przeciwprostokątnej.
Zdający otrzymuje 1 punkt, jeśli skorzysta z definicji funkcji trygonometrycznych kąta ostrego α w trójkącie prostokątnym i zapisze: $\sin\alpha = \frac{a}{c}$, $\mathrm{tg}\alpha = \frac{a}{b}$ i na tym poprzestanie.

Tworzenie informacji	Uzasadnienie nierówności.	0–1

Zdający otrzymuje 1 punkt, jeśli uzasadni nierówność $\sin\alpha - \mathrm{tg}\alpha < 0$ powołując się, np. na znak różnicy $b - c < 0$.

b)

Korzystanie z informacji	Stosowanie związków między funkcjami trygonometrycznymi tego samego kąta do przekształcania tożsamości trygonometrycznych.	0–2

Zdający otrzymuje 2 punkty, jeśli obliczy wartość wyrażenia $\cos^3\alpha + \cos\alpha\sin^2\alpha$.
Poprawna odpowiedź: $\frac{1}{3}$.
Zdający otrzymuje 1 punkt, jeśli tylko obliczy wartość funkcji $\cos\alpha$ i na tym zakończy rozwiązanie.
Poprawna odpowiedź: $\cos\alpha = \frac{1}{3}$.

Zadanie 7.

a)

Korzystanie z informacji	Stosowanie wzoru na n-ty wyraz ciągu arytmetycznego.	0–2

Zdający otrzymuje 2 punkty, jeśli obliczy różnicę r ciągu (a_n) oraz jego pierwszy wyraz.
Poprawna odpowiedź: $r = 2$, $a_1 = -11$.
Zdający otrzymuje 1 punkt, jeśli obliczy tylko różnicę ciągu i na tym zakończy rozwiązanie lub w dalszych obliczeniach popełni błąd.

b)

Korzystanie z informacji	Stosowanie wzoru na n-ty wyraz ciągu arytmetycznego.	0–1

Zdający otrzymuje 1 punkt, jeśli obliczy wyraz a_8.

Materiały pobrane z serwisu www.zadania.info

Poprawna odpowiedź: $a_8 = 3$.

Wiadomości i rozumienie	Sprawdzanie z definicji, czy dany ciąg jest geometryczny.	0–1

Zdający otrzymuje 1 punkt, jeśli uzasadni, że ciąg (a_7, a_8, a_{11}) jest ciągiem geometrycznym.

c)

Wiadomości i rozumienie	Stosowanie definicji na sumę *n* początkowych wyrazów ciągu arytmetycznego.	0–1

Zdający otrzymuje 1 punkt, jeśli zapisze wzór na sumę *n* początkowych wyrazów ciągu (a_n).

Poprawna odpowiedź: $S_n = n^2 - 12n$, $n \geq 1$.

Korzystanie z informacji	Wykorzystanie własności funkcji kwadratowej.	0–1

Zdający otrzymuje 1 punkt, jeśli wyznaczy liczbę *n*, dla której S_n osiąga wartość najmniejszą.

Poprawna odpowiedź: $n = 6$.

Zadanie 8.

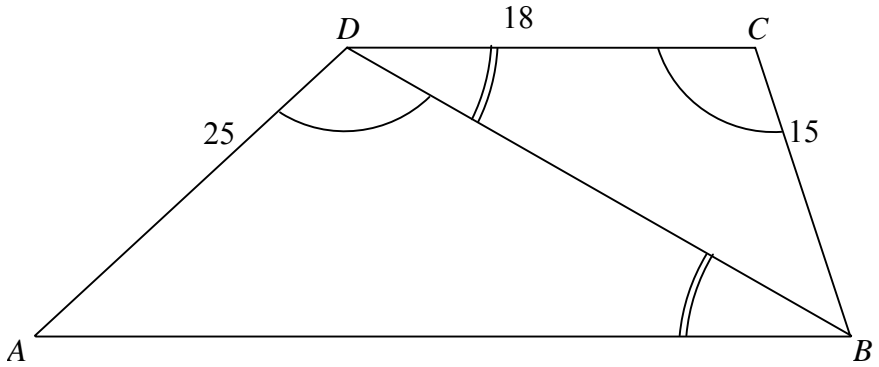

Tworzenie informacji	Dobieranie odpowiedniego algorytmu do rozwiązania zadania.	0–3

Zdający otrzymuje 3 punkty, jeśli wykorzysta podobieństwo trójkątów ABD oraz BDC i obliczy długość przekątnej BD oraz podstawy AB.

Poprawna odpowiedź: $|BD| = 30$, $|AB| = 50$.

Zdający otrzymuje 2 punkty, jeśli obliczy długość odcinka BD wykorzystując przy tym podobieństwo trójkątów ABD oraz BDC.

Zdający otrzymuje 1 punkt, jeśli uzasadni, że trójkąty ABD i BDC są podobne i na tym zakończy rozwiązanie lub popełni błędy.

Wiadomości i rozumienie	Stosowanie związków miarowych w figurach płaskich.	0–1

Zdający otrzymuje 1 punkt, jeśli obliczy obwód trapezu (pod warunkiem, że poprawnie obliczy długość podstawy *AB*).

Poprawna odpowiedź: 108.

Materiały pobrane z serwisu www.zadania.info

Zadanie 9.

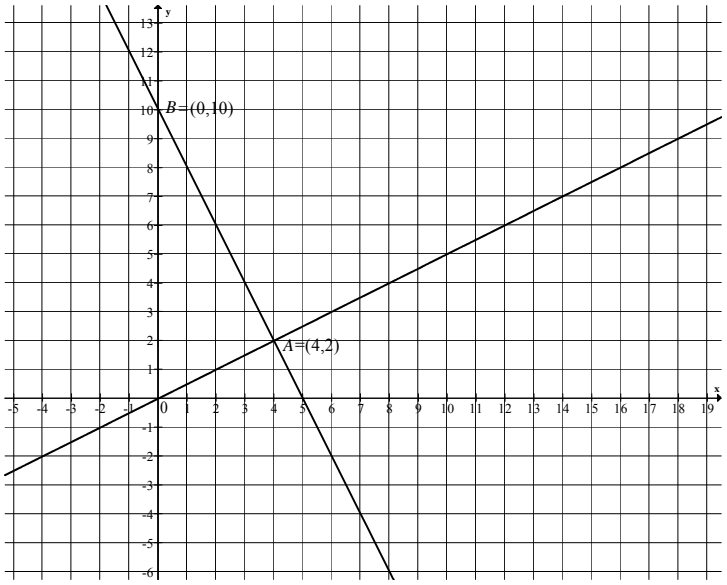

Korzystanie z informacji	Wyznaczenie równania prostej spełniającej warunki zadania.	0–2

Zdający otrzymuje 2 punkty, jeśli zapisze równanie prostej *AB* prostopadłej do prostej *OA*.
Poprawna odpowiedź: $y = -2x + 10$.
Zdający otrzymuje 1 punkt, jeśli wyznaczy tylko współczynnik kierunkowy prostej *AB* i na tym poprzestanie.
Poprawna odpowiedź: (-2).

Korzystanie z informacji	Obliczenie współrzędnych punktu przecięcia dwóch prostych.	0–1

Zdający otrzymuje 1 punkt, jeśli obliczy współrzędne punktu A.
Poprawna odpowiedź: $A = (4, 2)$.

Wiadomości i rozumienie	Wykorzystanie pojęcia odległości na płaszczyźnie kartezjańskiej.	0–1

Zdający otrzymuje 1 punkt, jeśli obliczy długość przyprostokątnej OA.
Poprawna odpowiedź: $|OA| = 2\sqrt{5}$.

Zadanie 10.

a)

Korzystanie z informacji	Obliczanie średniej arytmetycznej.	0–2

Zdający otrzymuje 2 punkty, jeśli obliczy średnią liczbę błędów i zapisze wynik w zaokrągleniu do całości.
Poprawna odpowiedź: $\overline{x} = \frac{57}{30} = 1{,}9 \approx 2$.
Zdający otrzymuje 1 punkt, jeśli poprawnie zastosuje wzór na średnią arytmetyczną i na tym poprzestanie lub popełni błąd w obliczaniu średniej, albo źle zaokrągli wynik.

Materiały pobrane z serwisu www.zadania.info

b)

Korzystanie z informacji	Obliczanie prawdopodobieństwa zdarzeń.	0–3

Zdający otrzymuje 3 punkty, jeśli obliczy prawdopodobieństwo zdarzenia A i zapisze wynik w postaci ułamka nieskracalnego.

Poprawna odpowiedź: $P(A)=\frac{63}{145}$.

Zdający otrzymuje 2 punkty, jeśli obliczy moc zbioru Ω i moc zbioru A w tym samym modelu i na tym poprzestanie lub popełni błąd w obliczeniach, albo nie poda prawdopodobieństwa w postaci ułamka nieskracalnego.

Poprawna odpowiedź: $|\Omega|=\frac{30\cdot 29}{2}=435$ i $|A|=21\cdot 9=189$ lub $|\Omega|=30\cdot 29$ i $|A|=21\cdot 9\cdot 2$.

Zdający otrzymuje 1 punkt, jeśli poprawnie policzy moc zbioru Ω.

Zadanie 11.

a)

Korzystanie z informacji	Stosowanie związków miarowych w bryłach z użyciem trygonometrii.	0–4

Zdający otrzymuje 4 punkty, jeśli obliczy objętość walca.

Poprawna odpowiedź: $V=\frac{54\sqrt{3}}{\pi}$.

Zdający otrzymuje 3 punkty, jeśli obliczy pole powierzchni bocznej walca i promień jego podstawy i na tym zakończy lub popełni błąd w obliczaniu objętości walca.

Poprawna odpowiedź: $P_b=36\sqrt{3}$, $r=\frac{3}{\pi}$.

Zdający otrzymuje 2 punkty, jeśli obliczy pole powierzchni bocznej walca albo wysokość walca i promień jego podstawy i nie kontynuuje rozwiązania.

Poprawna odpowiedź: $P_b=36\sqrt{3}$ albo $h=6\sqrt{3}$ i $r=\frac{3}{\pi}$.

Zdający otrzymuje 1 punkt, jeśli obliczy długość jednego z boków prostokąta, który jest powierzchnią boczną walca: h lub $2\pi r$.

Poprawna odpowiedź: $h=6\sqrt{3}$ lub $2\pi r=6$.

Wiadomości i rozumienie	Szacowanie wartości liczbowej.	0–1

Zdający otrzymuje 1 punkt, jeśli uzasadni, że objętość walca jest mniejsza od $18\sqrt{3}$.

Za prawidłowe rozwiązanie każdego z zadań inną metodą niż przedstawiona w kluczu punktowania przyznajemy maksymalną liczbę punktów.

Materiały pobrane z serwisu www.zadania.info